Nom : .....

Prénom : .....

تقويم تشخيصي رياضيات

Date :...../...../.....

1-

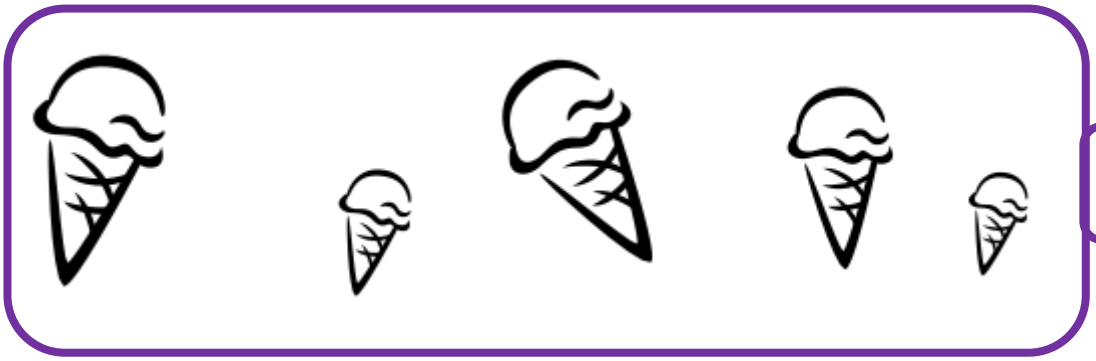

احسب عدد المثلجات:

2-

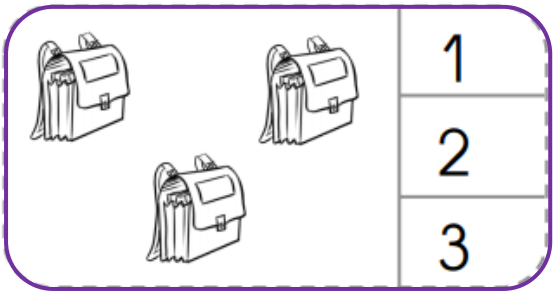

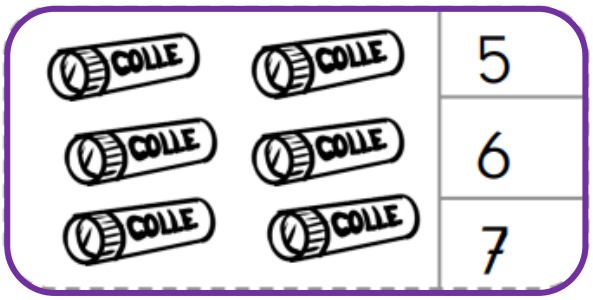

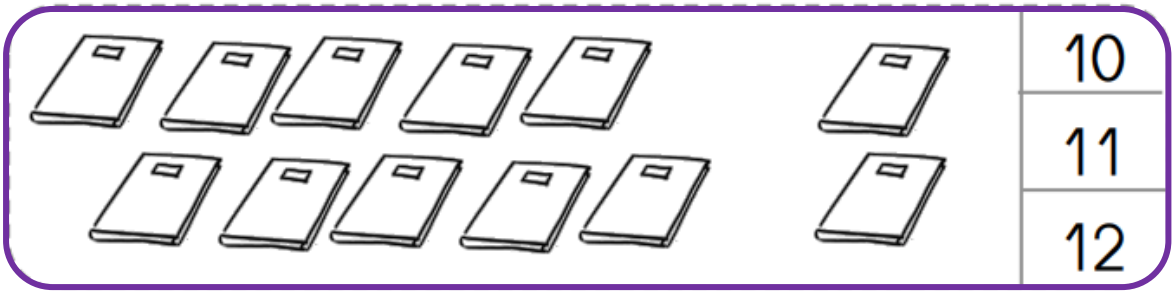

ألون العدد الموافق لكل مجموعة.

3-

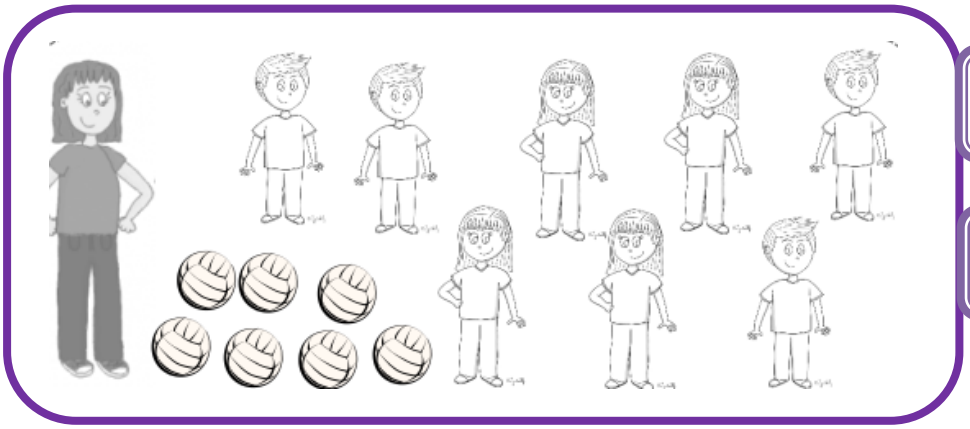

هل عدد الكرات يساوي عدد الأطفال؟

نعم

لا

Nom : .....

Prénom : .....

تقويم تشخيصي رياضيات

Date :...../...../.....

4-

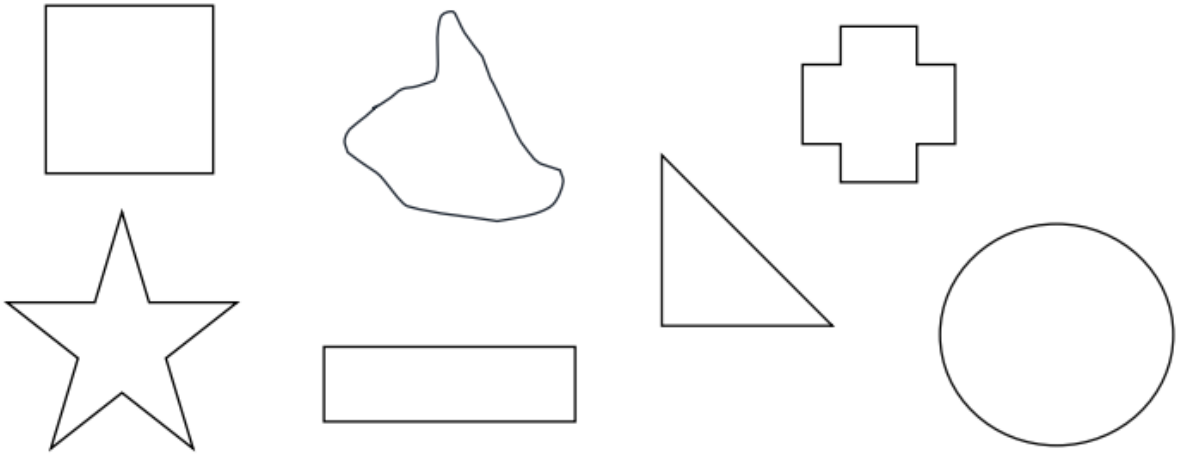

ألون المربع بالأحمر والمستطيل بالأخضر والمثلث بالأصفر والدائرة بالأزرق.

5-

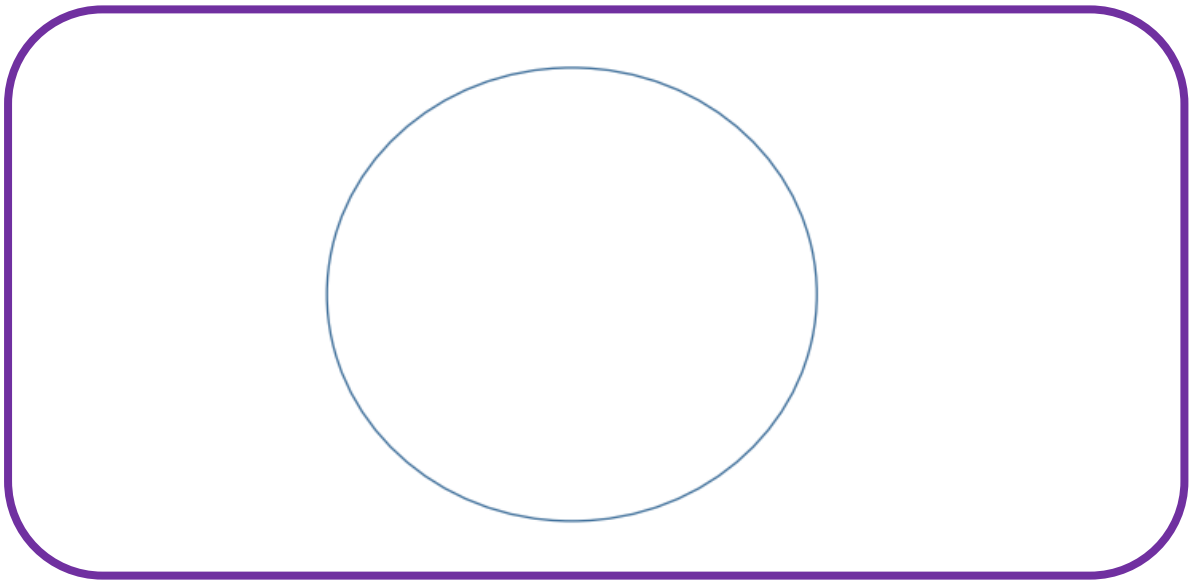

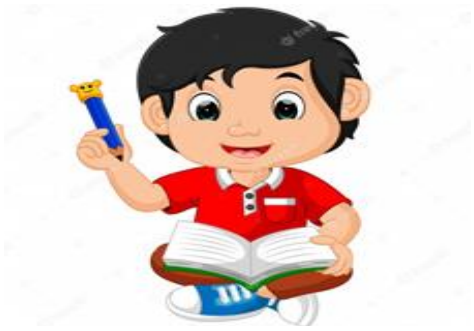

ضع علامة X خارج الدائرة، وأنشئ ومربعا داخلها.